ΟΝΟΜΑ: _____

# Μαθηματικά 2η Ενότητα

## 9. Σύγκριση μεγεθών - Ορολογία

1.

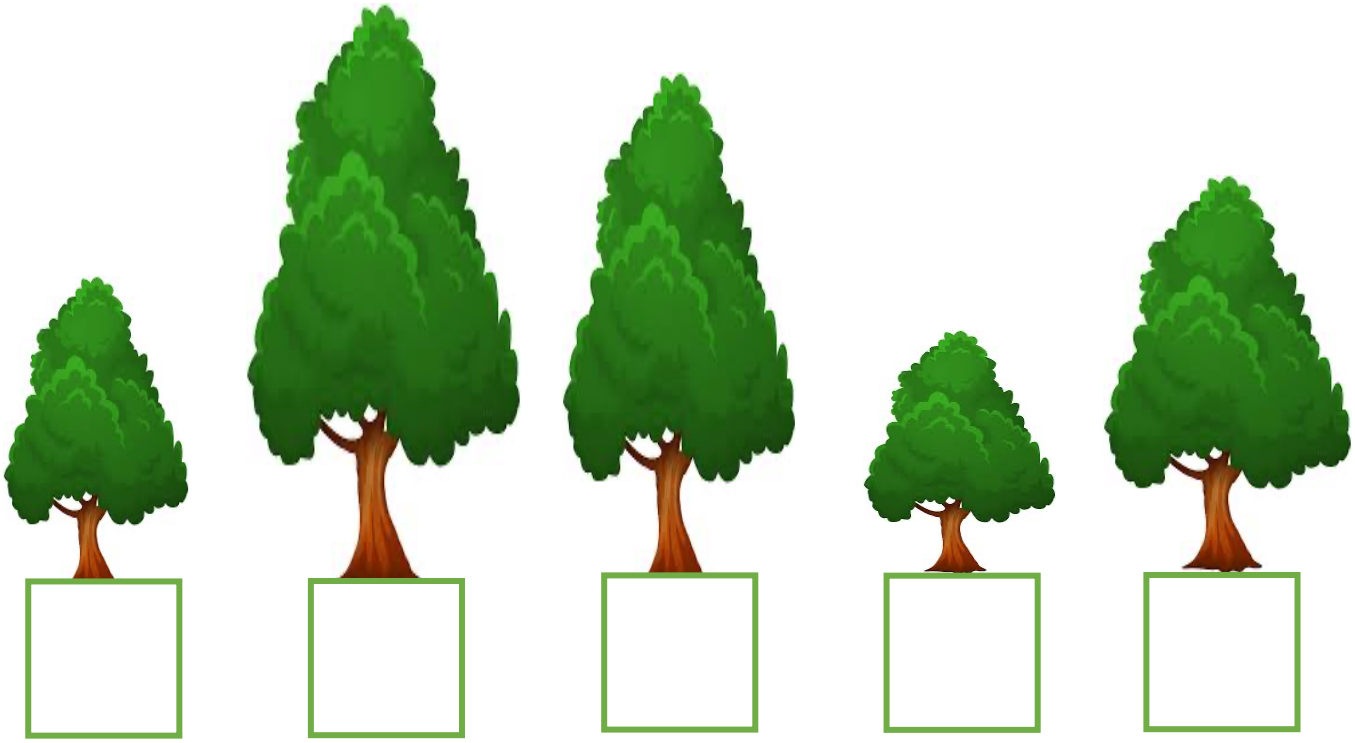

Γράφω αριθμούς για να μπουν τα δέντρα από το πιο χαμηλό στο πιο ψηλό.

2.

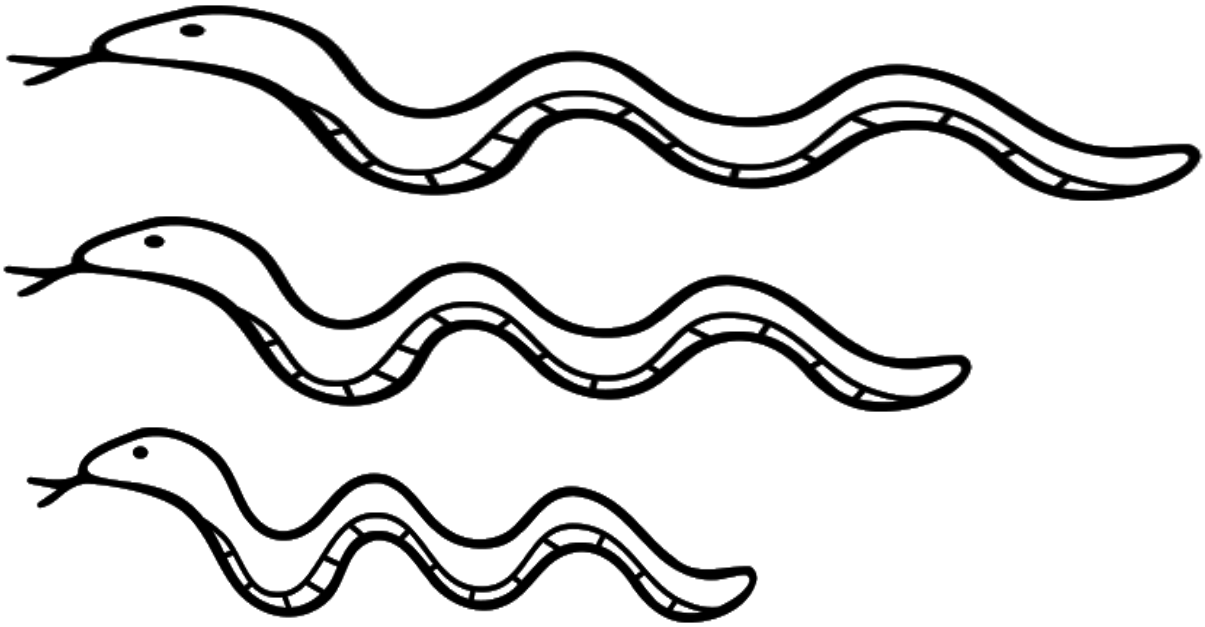

Χρωματίζω το πιο μακρύ φίδι καφέ και το πιο κοντό κίτρινο.

3.

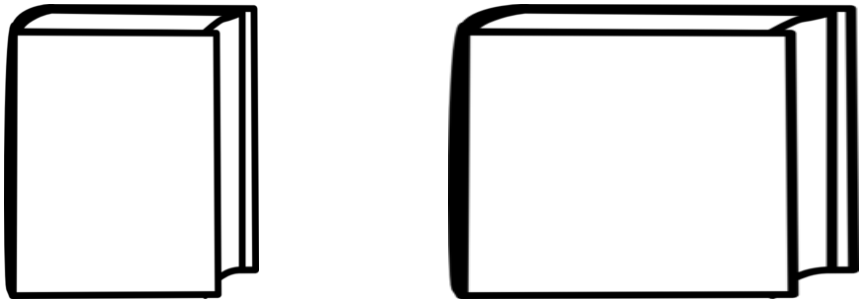

Χρωματίζω μπλε το πιο στενό βιβλίο και κόκκινο το πιο πλατύ βιβλίο.

4.

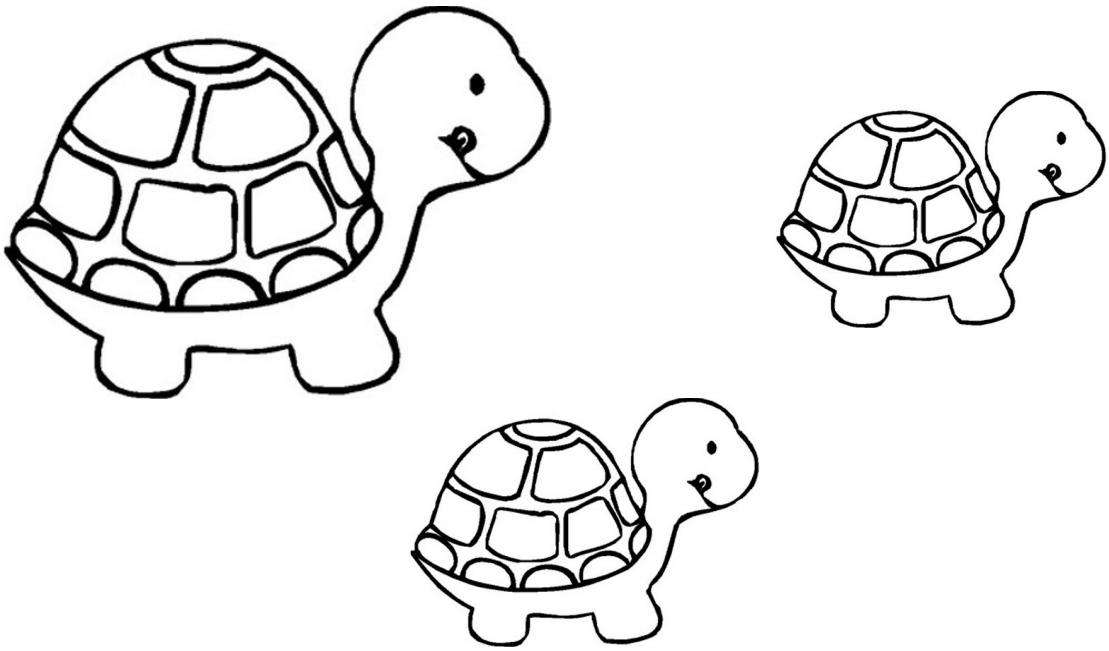

Χρωματίζω πράσινη τη πιο μεγάλη χελώνα.

5.

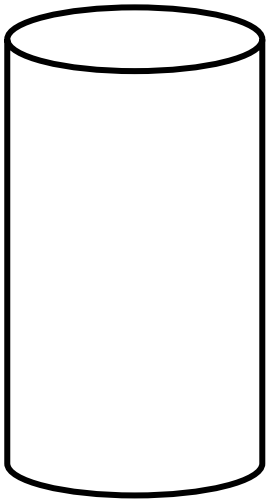

Ζωγραφίζω και εγώ ένα κουτί πιο κοντό και πιο παχύ.